めざせ！地図記号はかせ

名前（　　）

次の地図記号は何を表していますか。

あう言葉を [　　] に書きましょう。【①～⑫】

たねからめを出した2まいの葉を表しています。

いねかりのあとの切りかぶを表しています。

地図記号	ヒント				
名前	①		②		
③		④		⑤	
⑥		⑦		⑧	

めざせ！地図記号はかせ【2まい目】

名前（　　）

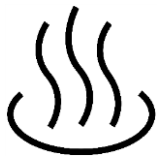	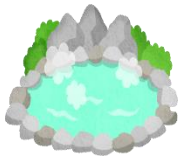	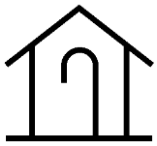	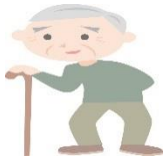	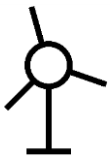	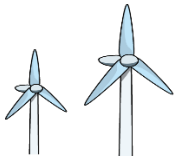
⑨		⑩		⑪	

次の場所を表す地図記号を書きましょう。【⑬～⑳】

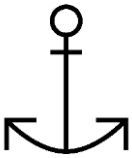	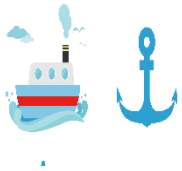		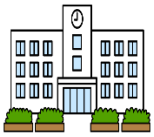		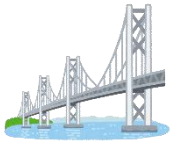
⑫		⑬ 学校		⑭ はし 橋	

	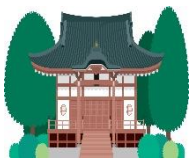		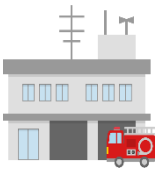		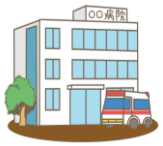
⑮ 寺		⑯しょう 消ぼうしょ		⑰びょういん 病院	

	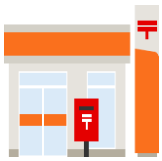		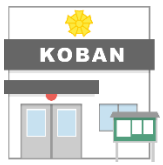		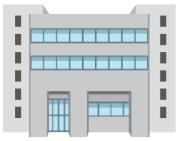
⑱ きょく ゆうびん局		⑲ 交番		⑳しやくしょ 市役所	

めざせ！地図記号はかせ【ヒントなし】

名前（　　）

次の地図記号は何を表していますか。

あう言葉を［　　］に書きましょう。【①～⑫】

地図記号	ヒントなし		
名前		①	②
		③	④	⑤
		⑥	⑦	⑧

めざせ！地図記号はかせ【ヒントなし】【2まい目】

名前（　　）

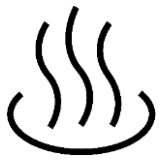	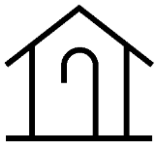	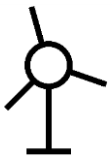
⑨	⑩	⑪

次の場所を表す地図記号を書きましょう。【⑬～⑳】

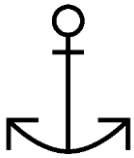		
⑫	⑬ 学校	⑭ はし 橋

⑮ 寺	⑯しょう 消ぼうしょ	⑰びょういん 病院

⑱ きょく ゆうびん局	⑲ 交番	⑳しやくしょ 市役所

めざせ！地図記号はかせ【答え】

名前（　　）

次の地図記号は何を表していますか。

あう言葉を［　　］に書きましょう。【①～⑫】

地図記号	ヒント		
		たねからめを出した2まいの葉を表しています。	いねかりのあとの切りかぶを表しています。
名前		① 畑	② 田

③ かじゅ園（くだもの畑）		④ 神社	⑤ 図書館

⑥ 工場		⑦ 城あと	⑧はくぶつかん びじゅつかん

めざせ！地図記号はかせ【答え】【2まい目】

名前（　　）

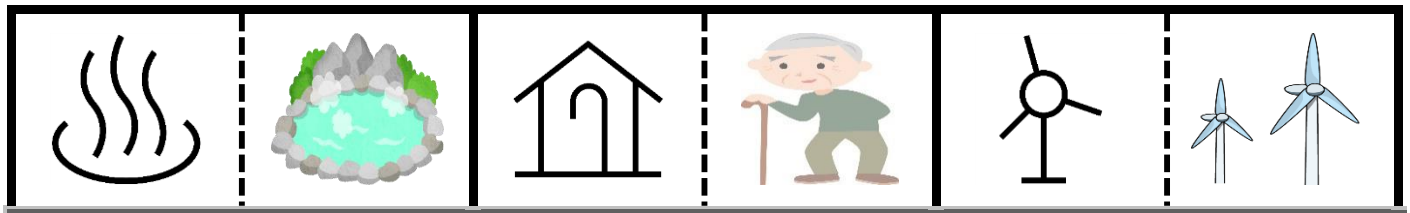

⑨ おんせん	⑩ろうじん 老人ホーム	⑪ ふうしゃ 風車

次の場所を表す地図記号を書きましょう。【⑬～⑳】

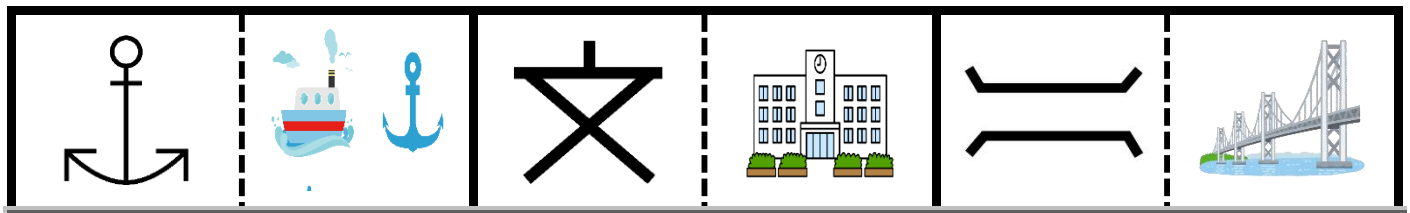

⑫ みなと 港	⑬ 学校	⑭ はし 橋

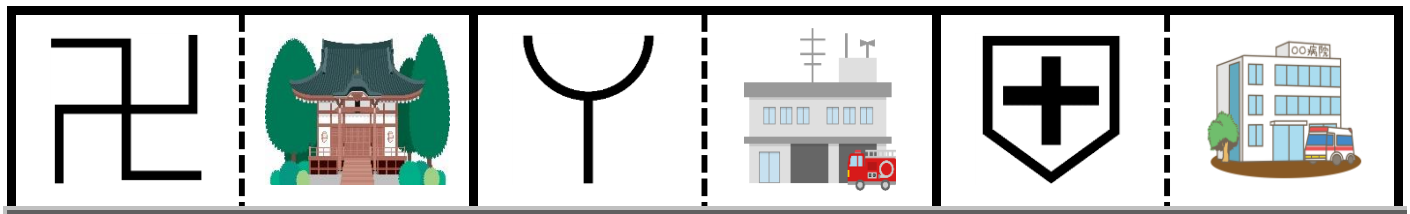

⑮ 寺	⑯しょう 消ぼうしょ	⑰びょういん 病院

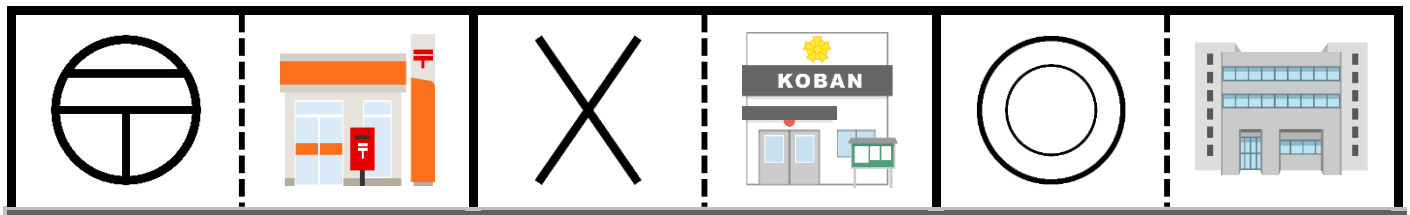

⑱ きょく ゆうびん局	⑲ 交番	⑳しやくしょ 市役所